son ain

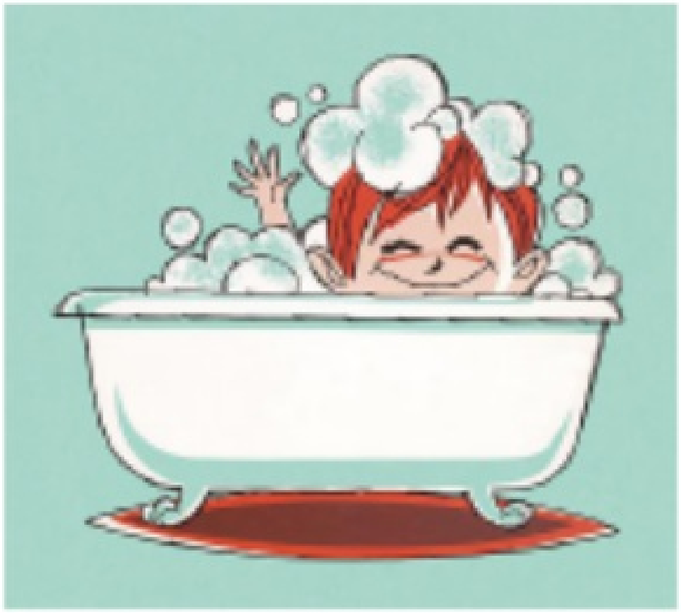

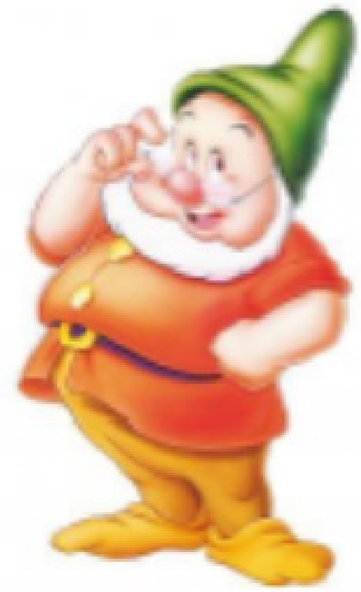

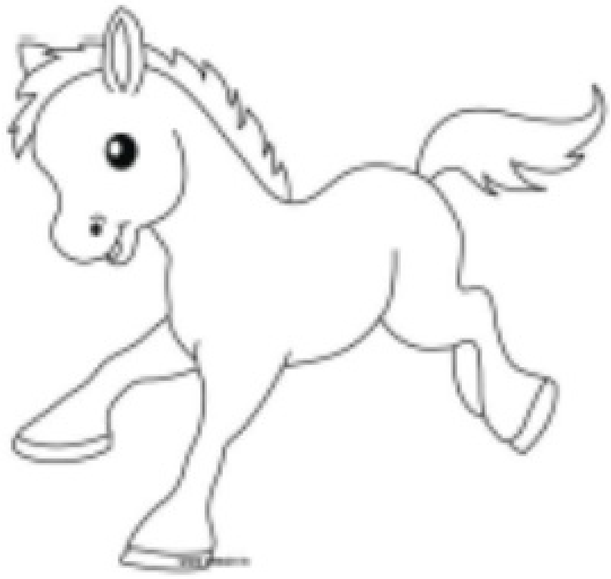

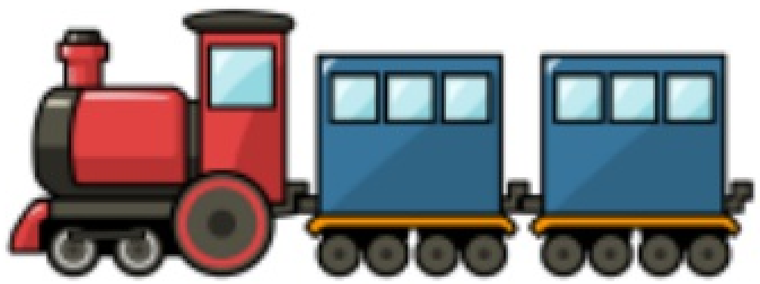

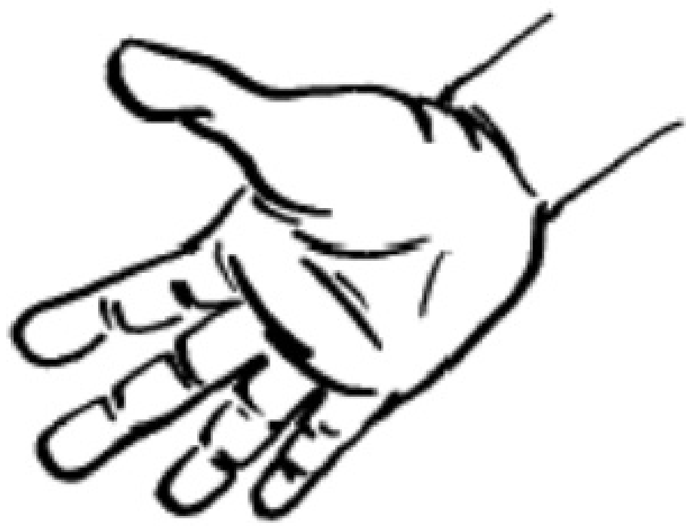

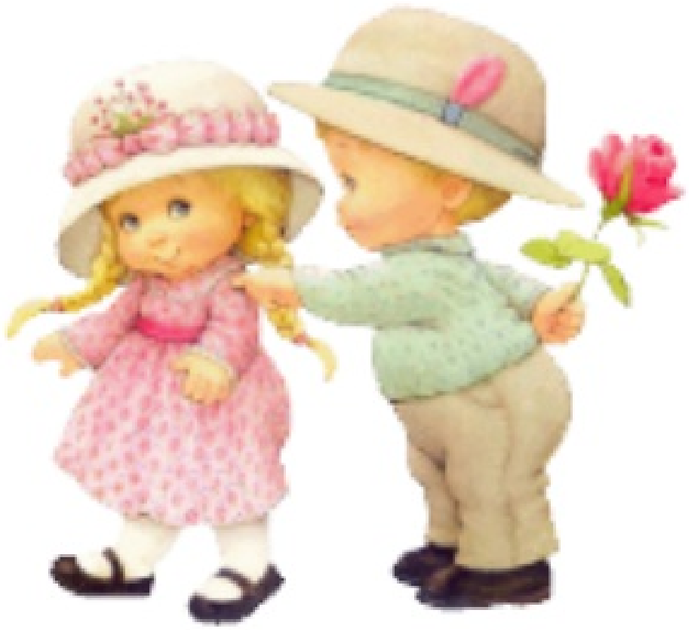

le bain	le nain
le poulain	le copain
la main	le train

les bains

les poulains

les mains

les nains

les copains

les trains

Picbille calcule **6 + 7**

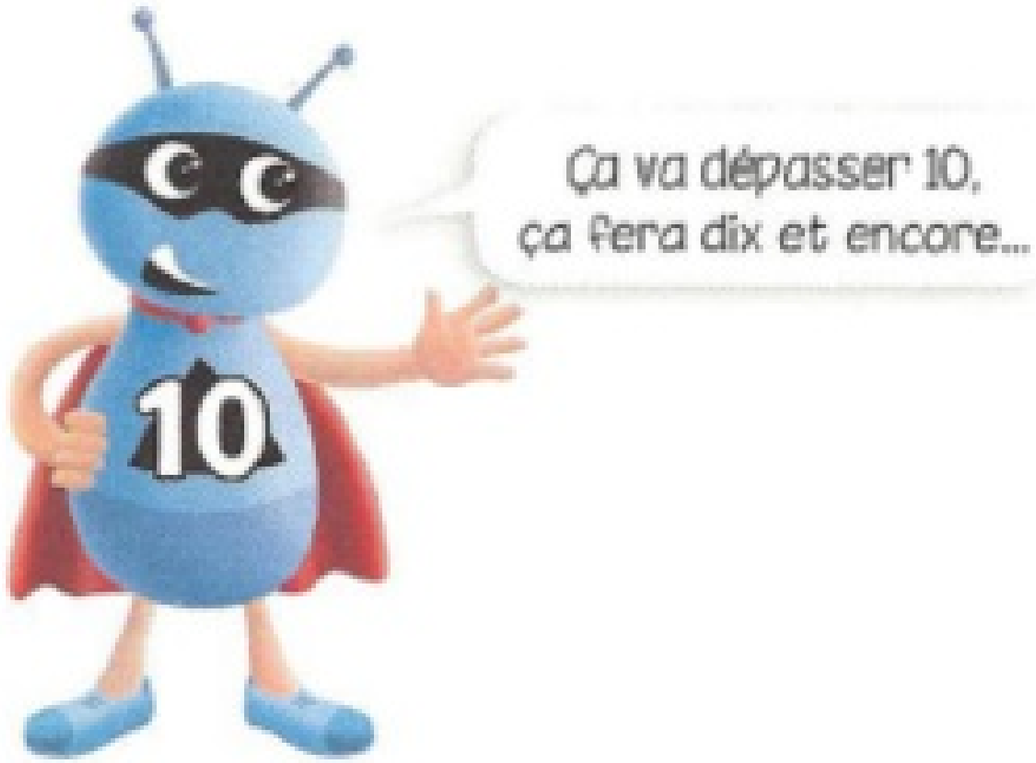

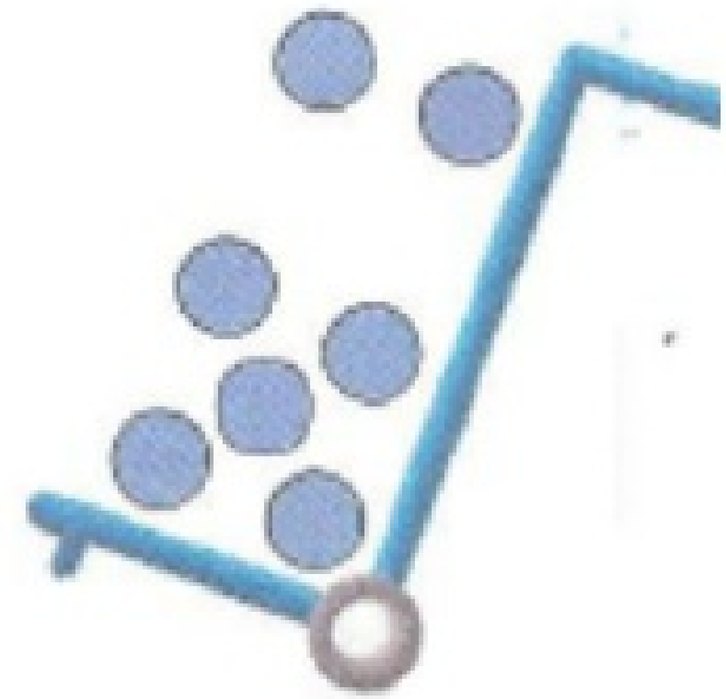

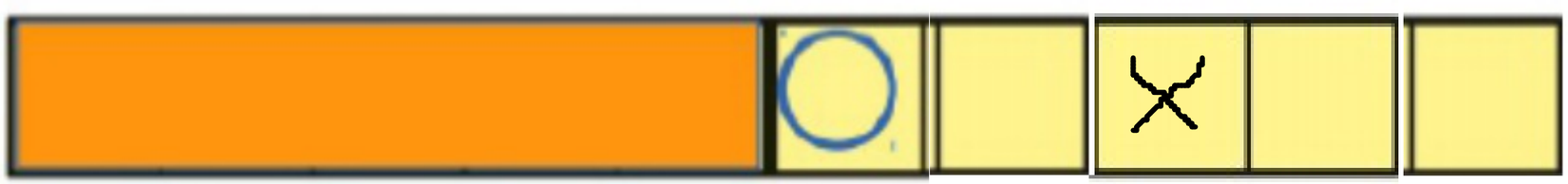

Picbille calcule 6 + 7

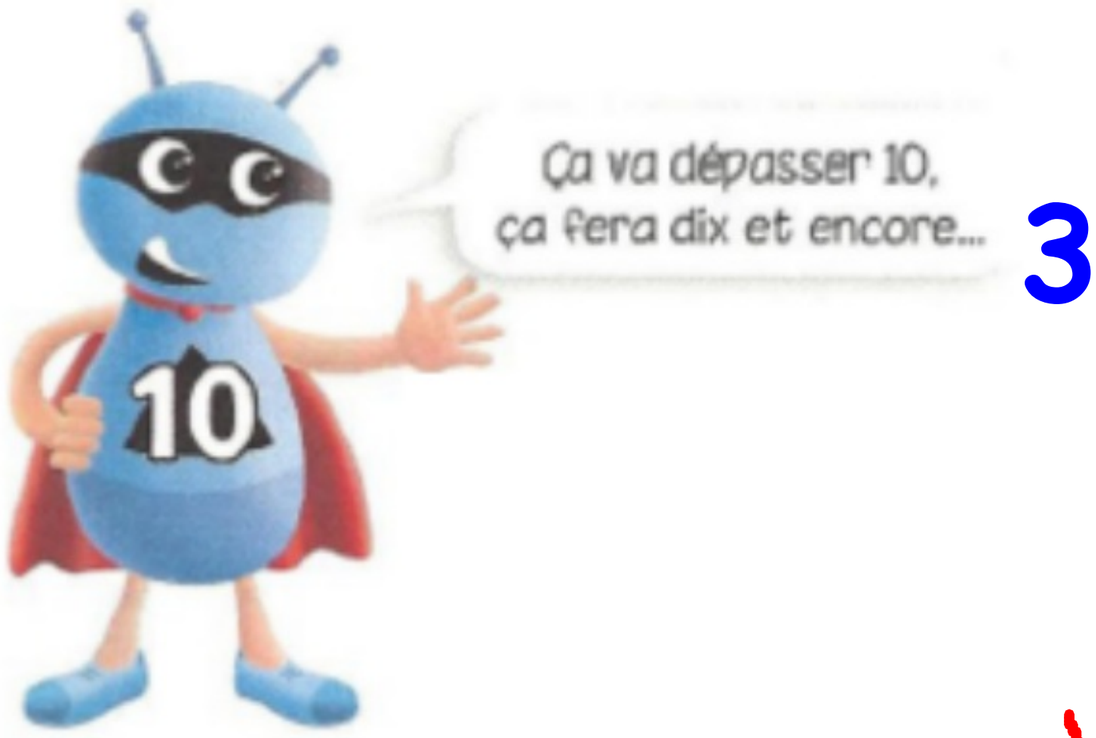

3

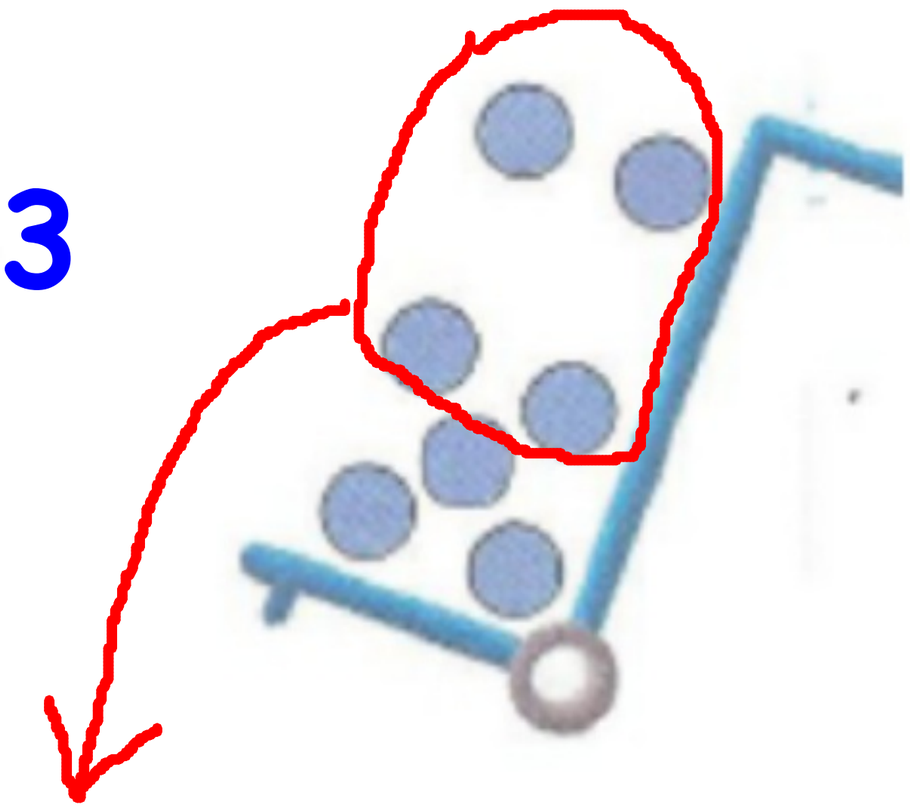

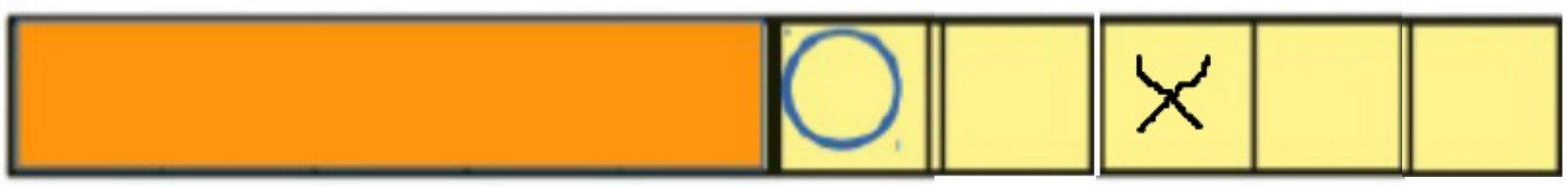

6 + 7 = 13

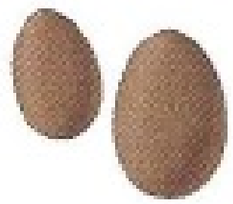

Au supermarché,les oeufs en chocolat sont vendus par paquets de 20.Maman achète 3 paquets.

Combien d'oeufs en chocolat a-t-elle acheté ?

Dessine les oeufs dans chaque paquet à la manière de dédé par exemple.
Puis écris le nombre d'oeufs en tout.

Ecris le calcul

Ecris la phrase : Maman a acheté ... oeufs en chocolat.

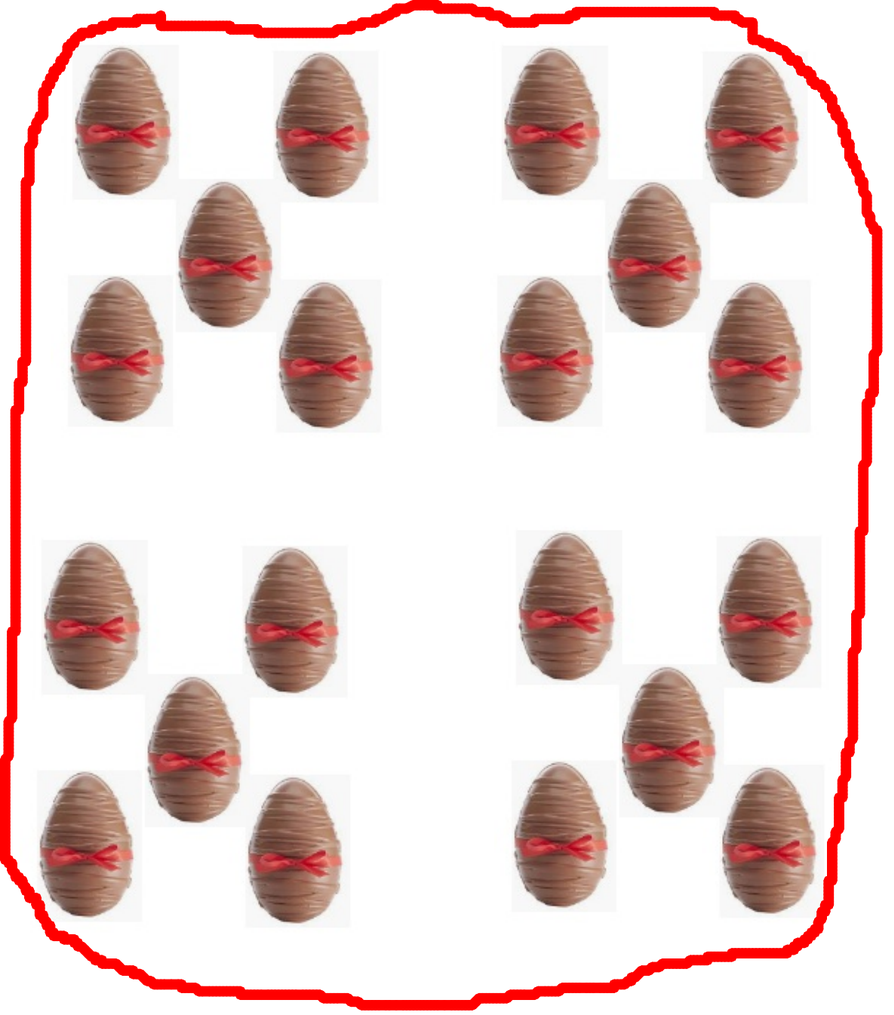

20

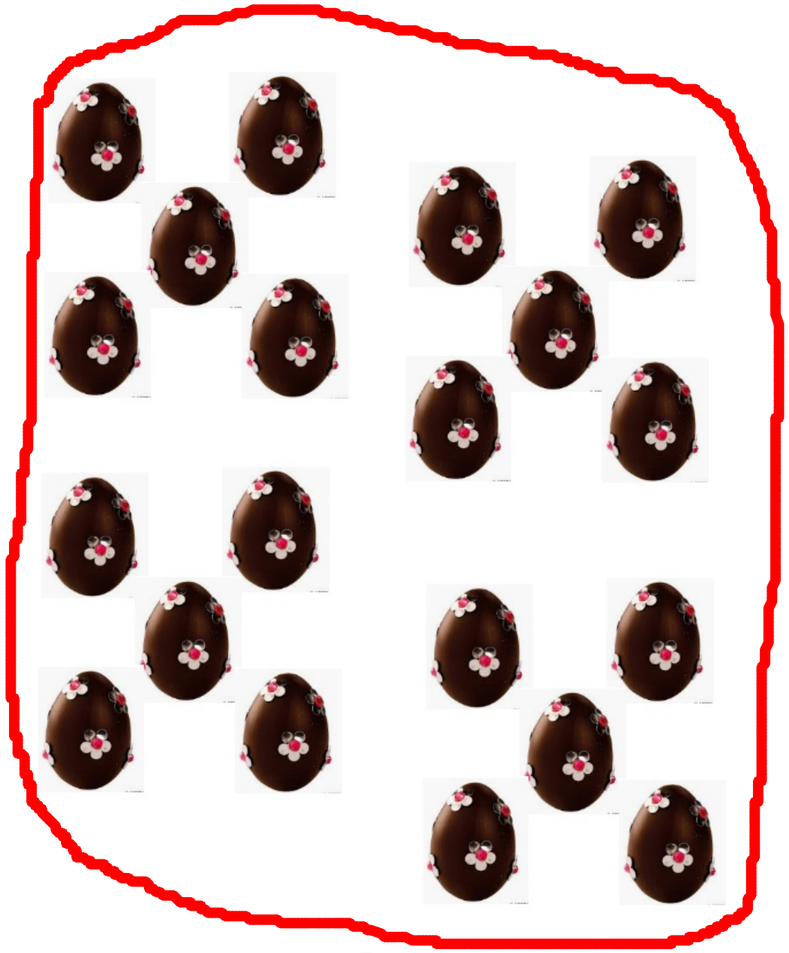

20

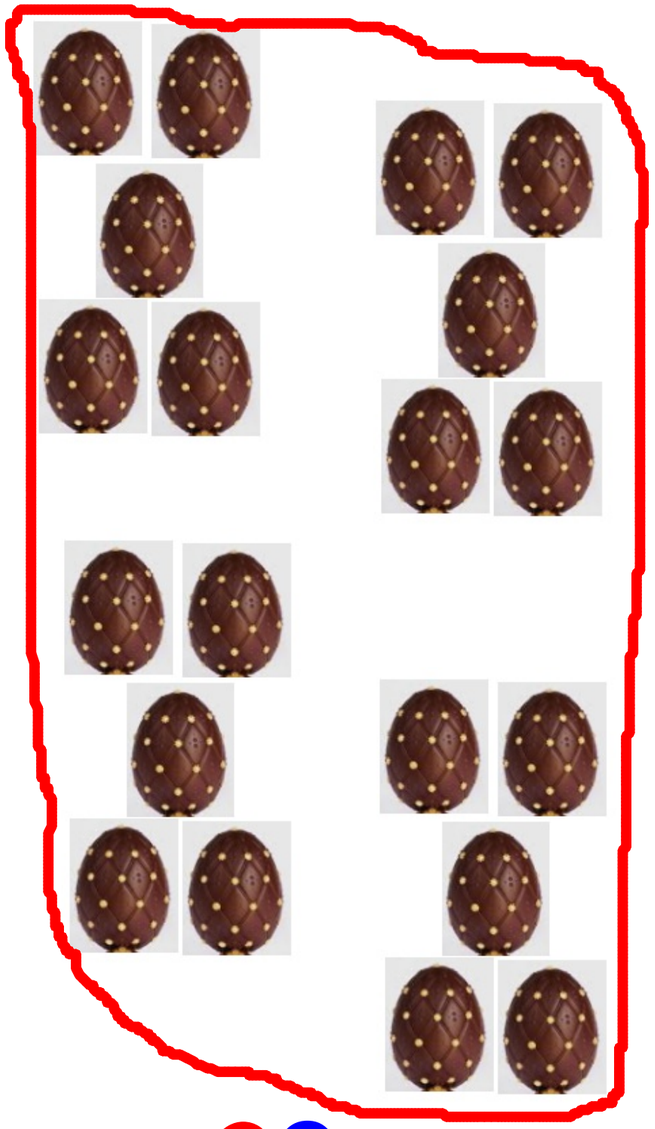

20

20 + 20 + 20 = 60

3 x 20 = 60

Maman a acheté 60 oeufs en chocolat.

Les maisons de ville et campagne

Observe chaque photo

Note les différences

Maisons de mon quartier

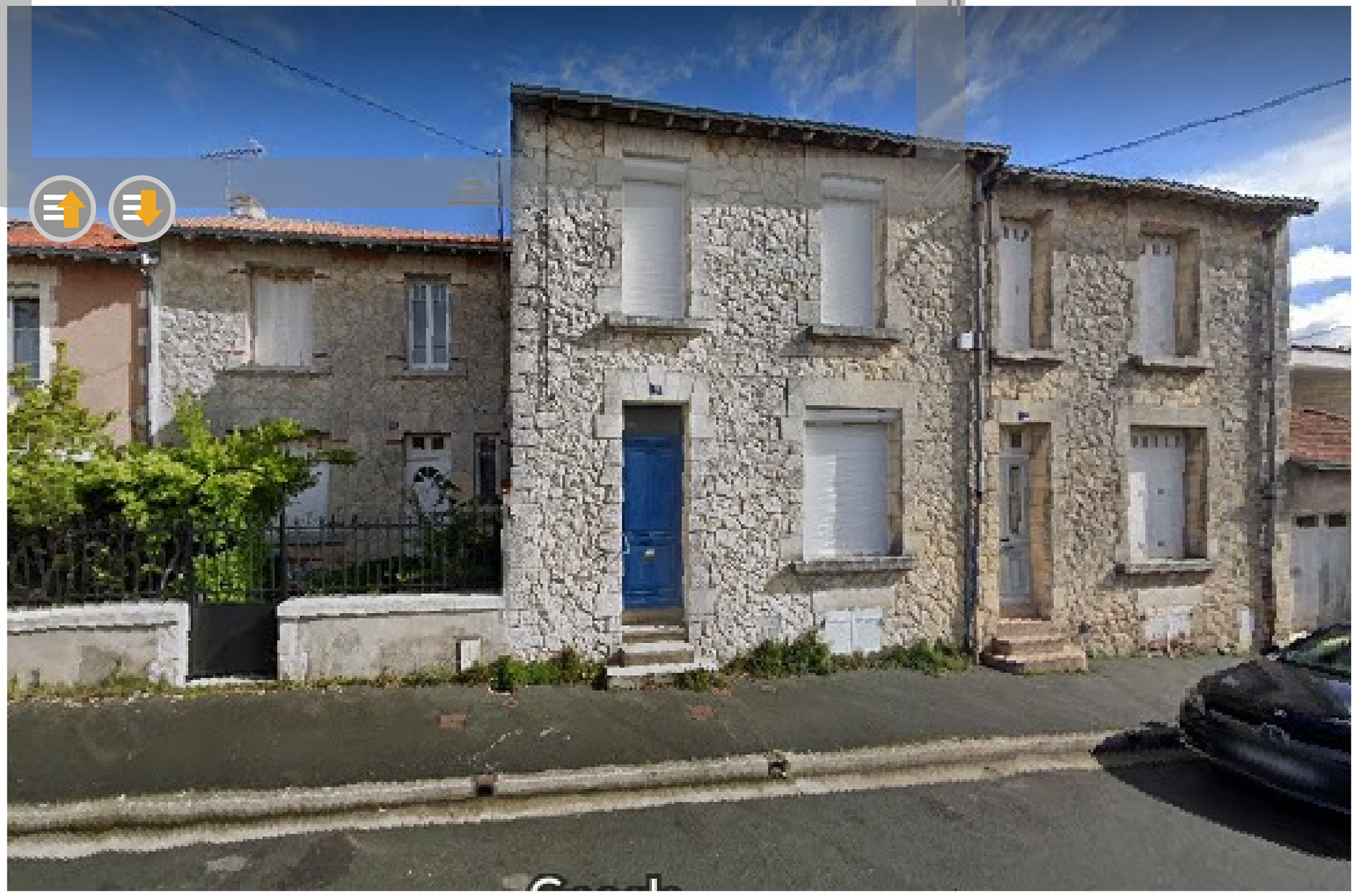

Maison de campagne

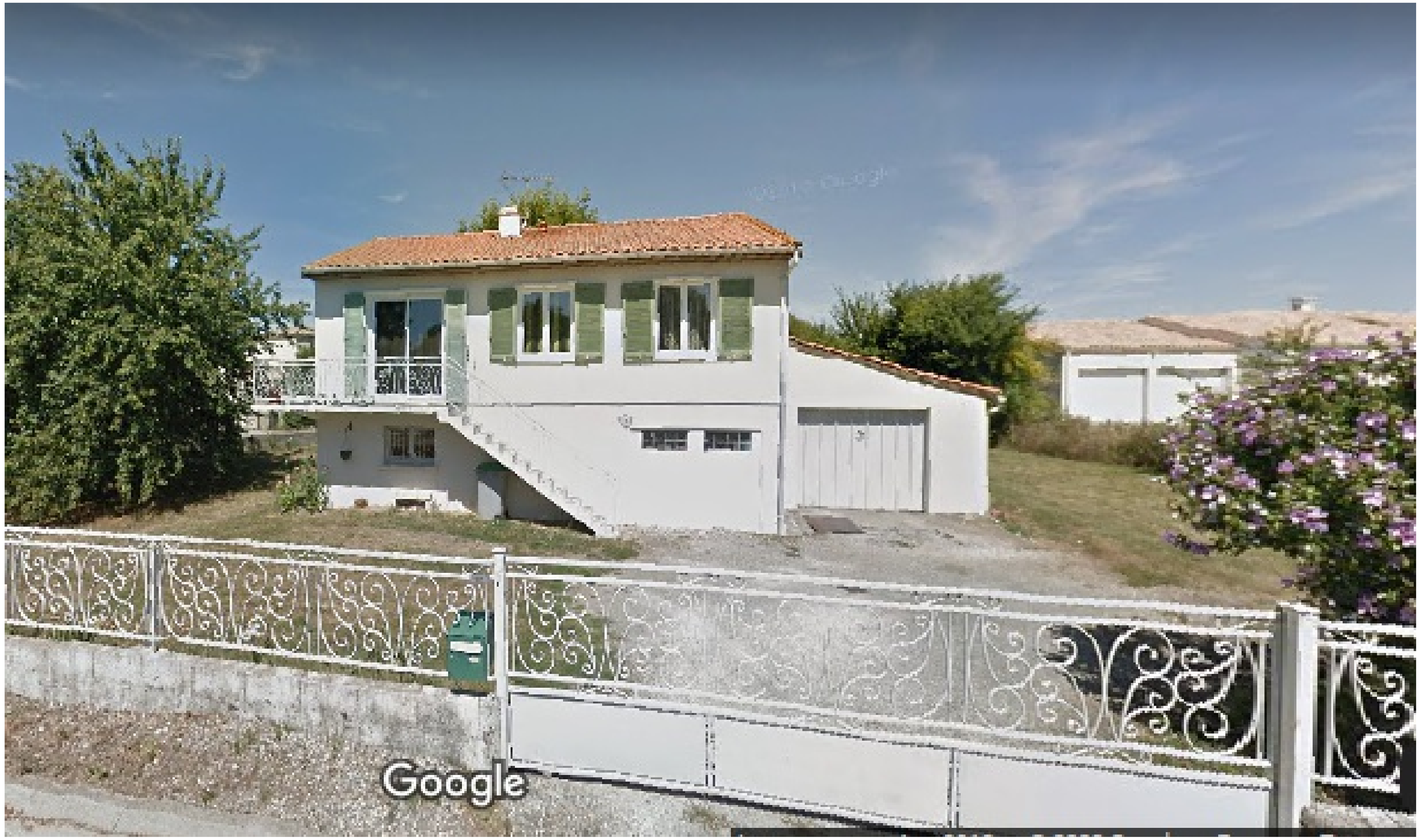

Les différences

Les maisons de ville sont collées les unes aux autres.

Les maisons de campagne ne sont pas collées les unes aux autres.

En ville ,elles ont un jardin ou une cour devant ou derrière.

A la campagne ,elles ont un grand jardin qui fait le tour de la maison.

L'école

Dans notre ville, il y a
Des tours, des maisons par milliers,
Du béton, des blocs, des quartiers,
Et puis mon cœur, mon cœur qui bat
Tout bas.

Dans mon quartier, il y a
Des boulevards, des avenues,
Des places, des ronds-points, des rues
Et puis mon cœur, mon cœur qui bat
Tout bas.

Dans notre rue, il y a
Des autos, des gens qui s'affolent,
Un grand magasin, une école,
Et puis mon cœur, mon cœur qui bat
Tout bas.

Dans cette école, il y a
Des oiseaux chantant tout le jour
Dans les marronniers de la cour.
Mon cœur, mon cœur, mon cœur qui bat
Est là.